1. Klasse | Mathematik

DUDEN

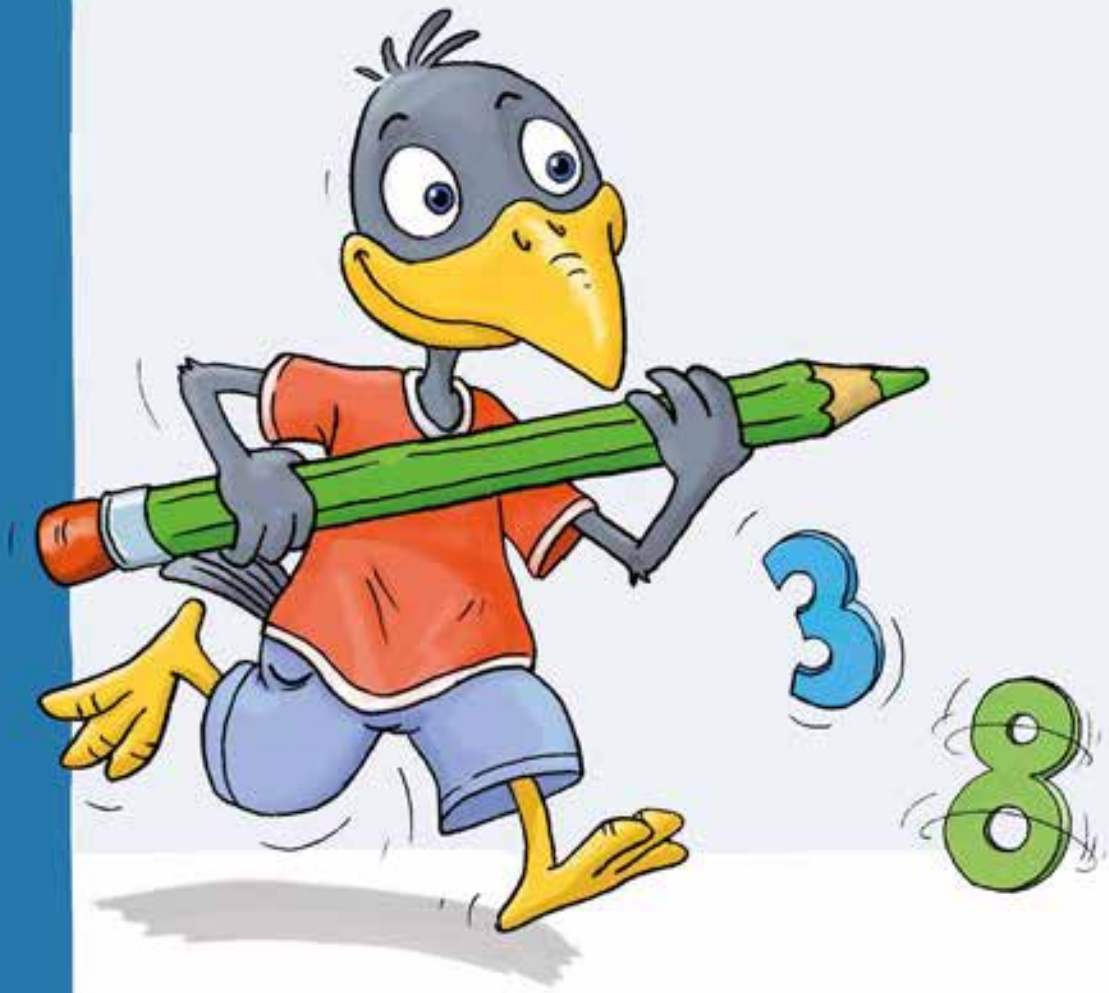

Dorothee Raab

Einfach lernen

mit Rabe Linus

1. Klasse | Mathematik

Rechnen bis 20

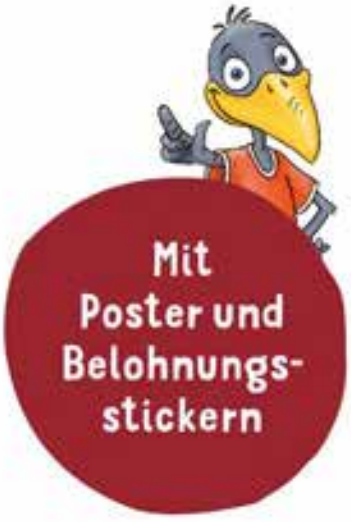

Zahlen von 1 bis 10

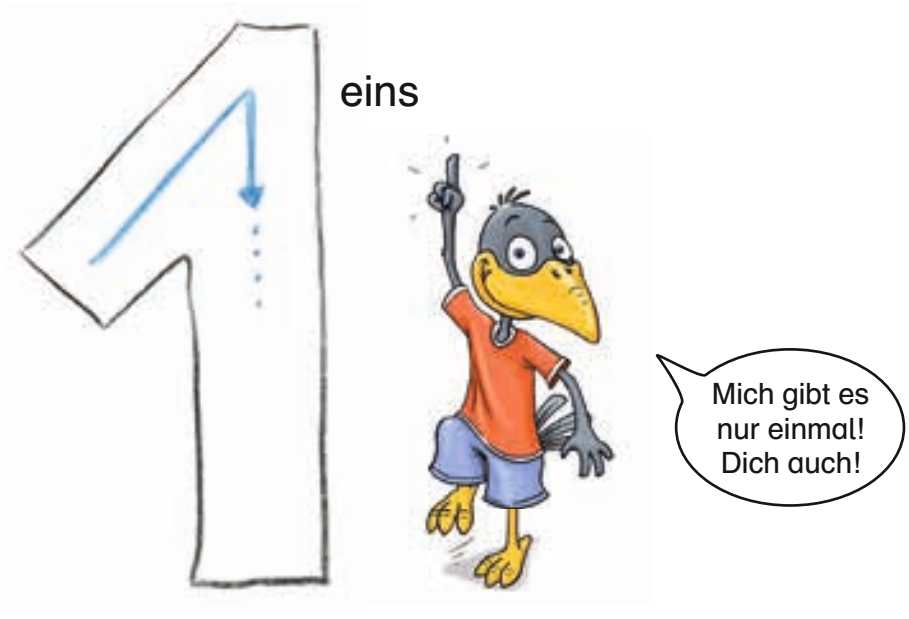

Schreibe in die große 1 viele Einsen.

In welchen Eistüten ist nur eine Kugel Eis?
Male die richtigen Tüten an.

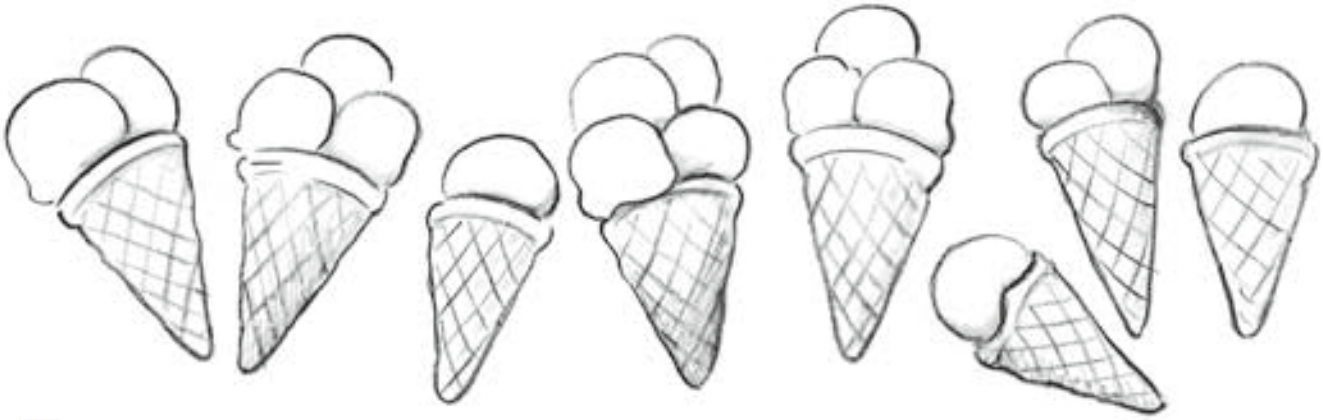

Male die Würfel an, die nur einen Punkt haben.

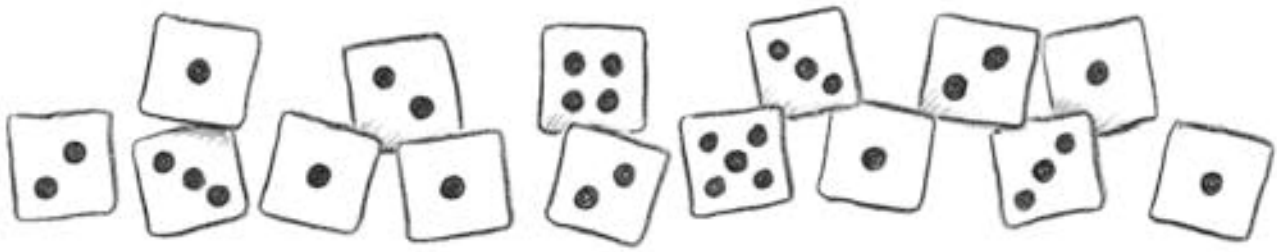

Übe hier die 1.

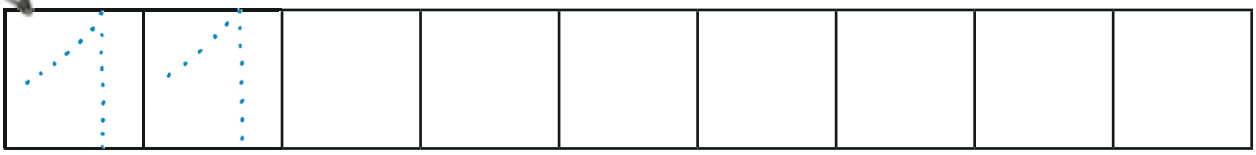

Schreibe in die große 2 viele Zweien.

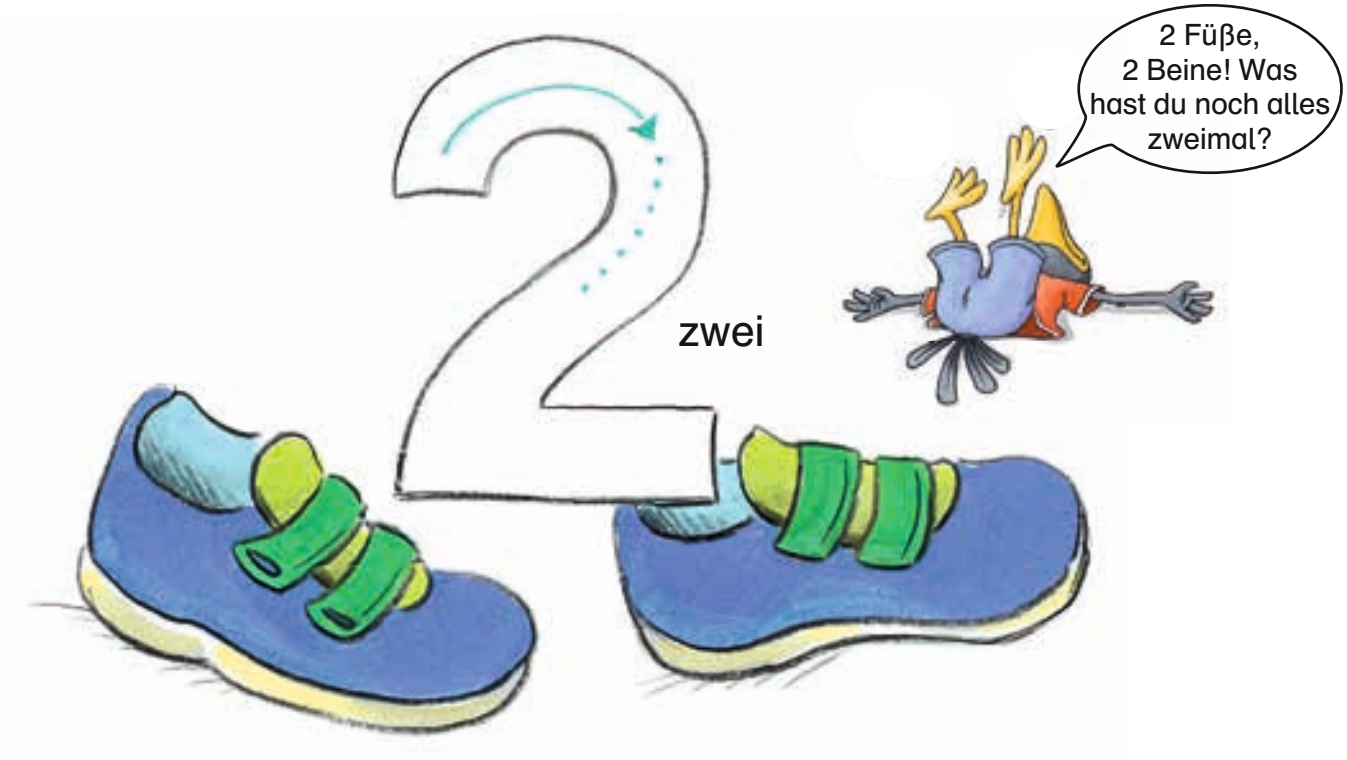

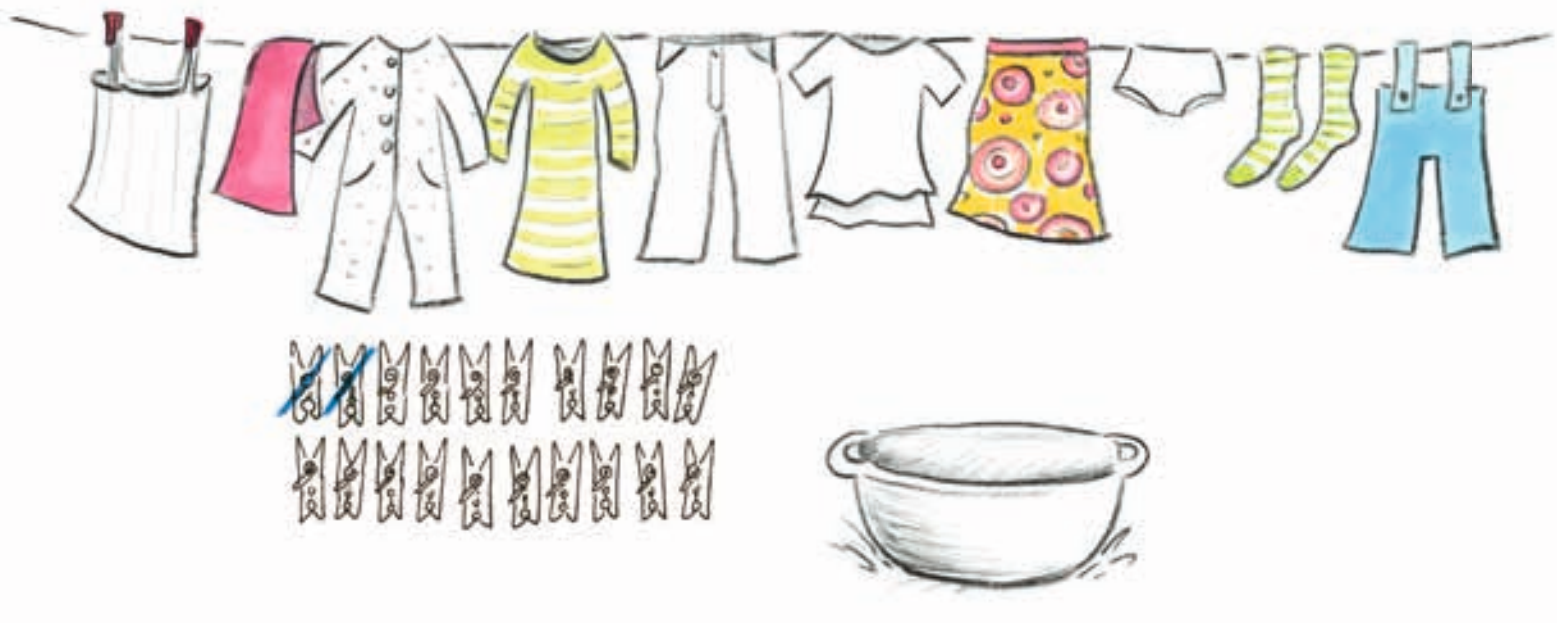

Kannst du die Wäsche aufhängen?
Zeichne an jedes Teil 2 Klammern und streiche sie aus.

Übe hier die 2.

2								

Schreibe in die große 3 viele Dreien.

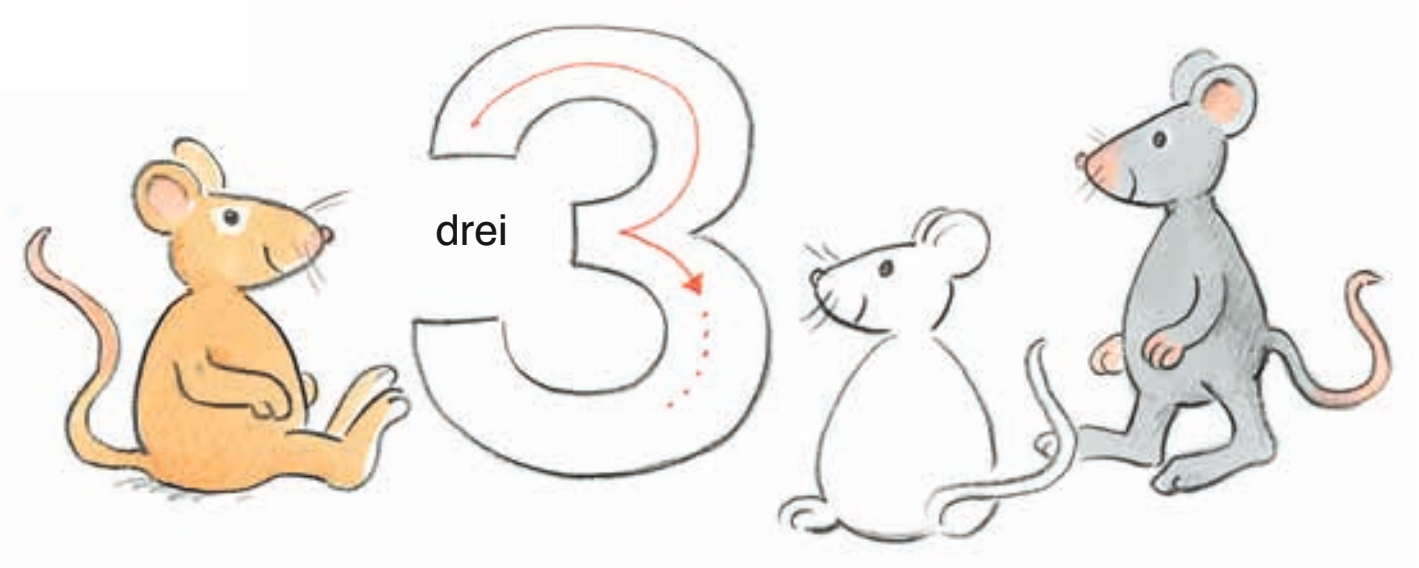

Male alle Würfel an, die 3 Punkte haben.

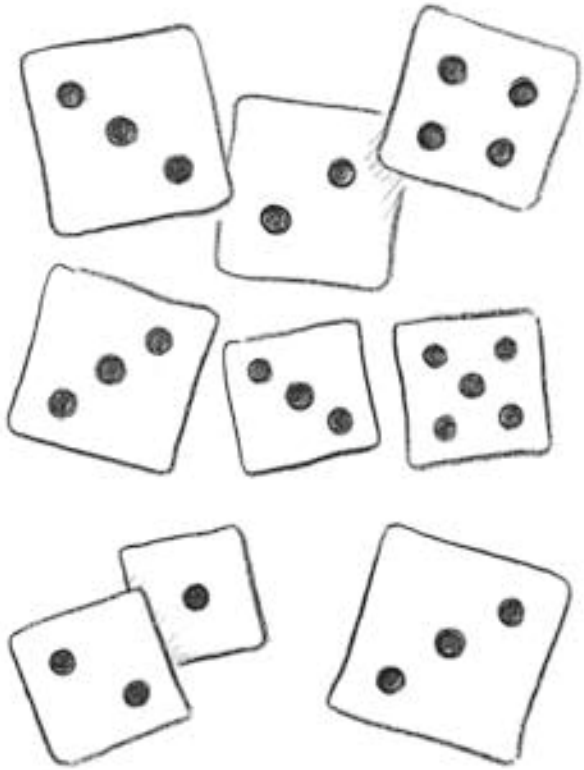

In welchen Töpfen sind 3 Blumen? Male sie an.

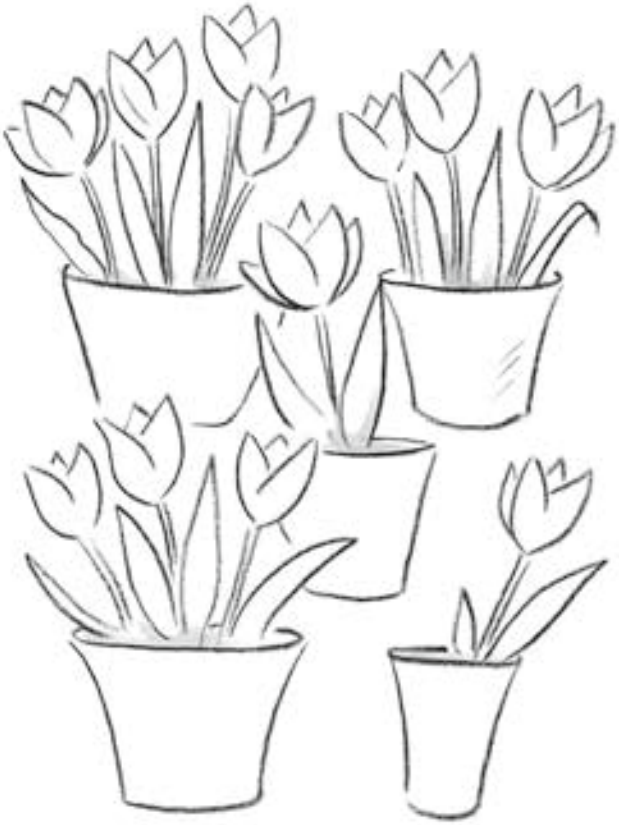

Übe hier die 3.

3	3							

Schreibe in die große 4 viele Vieren.

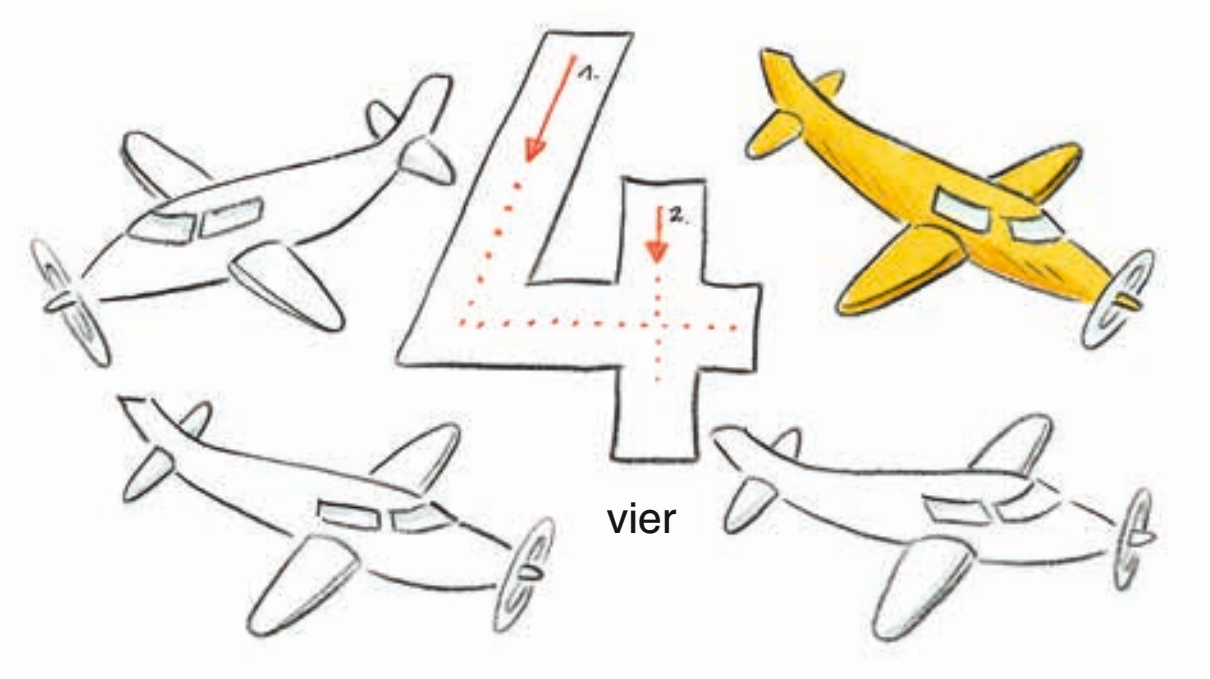

Linus sucht alle Vieren. Hilf ihm und kreise sie ein.

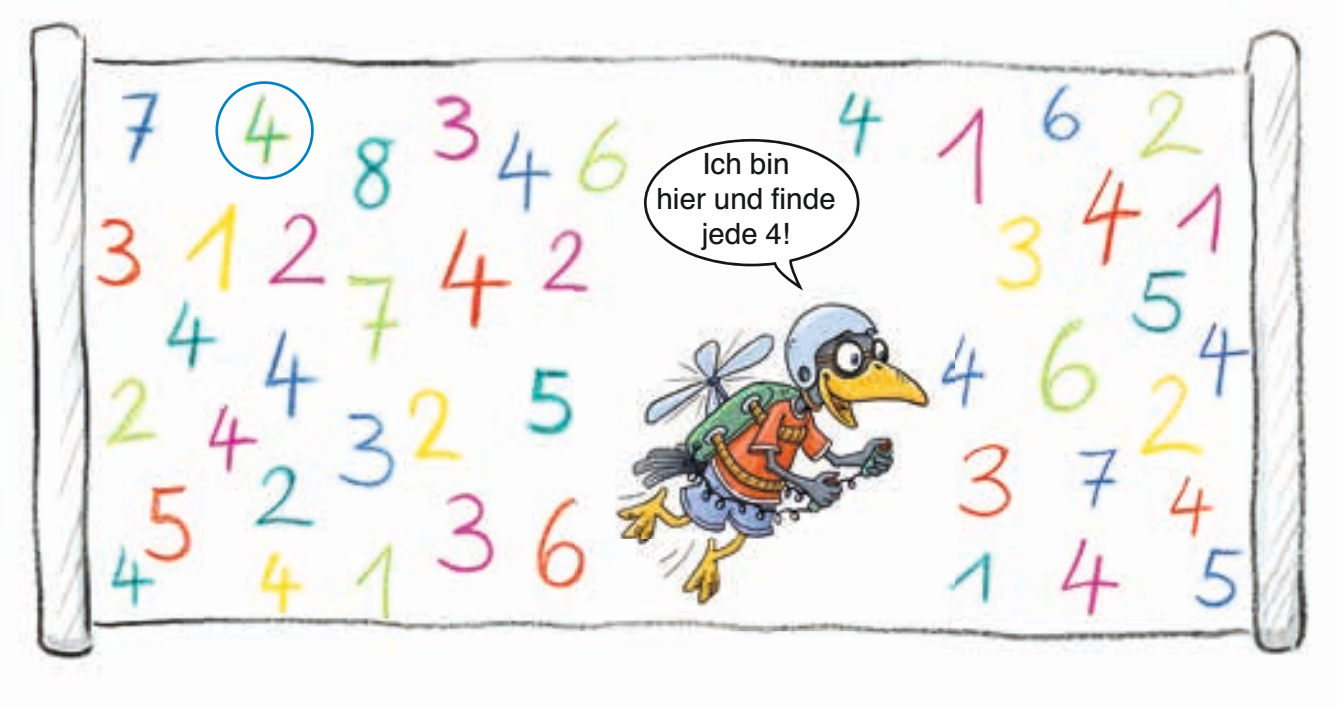

Übe hier die 4.

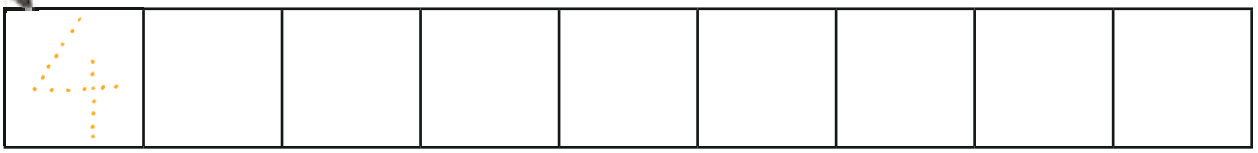

Schreibe in die große 5 viele Fünfen.

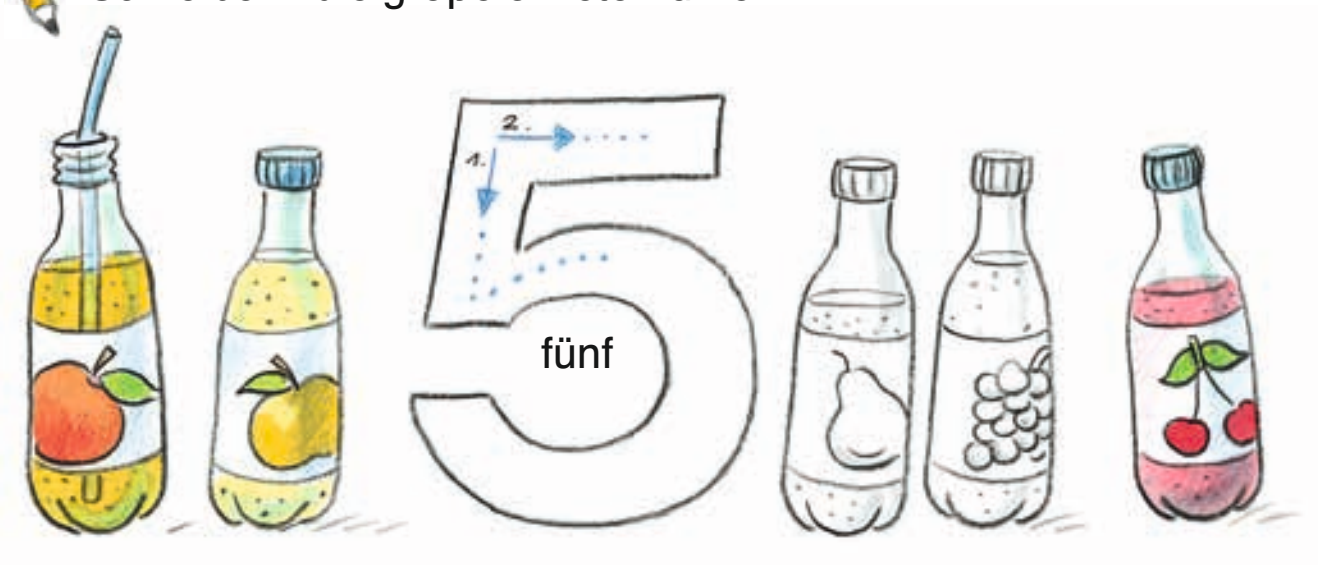

Male die Hand bunt an.

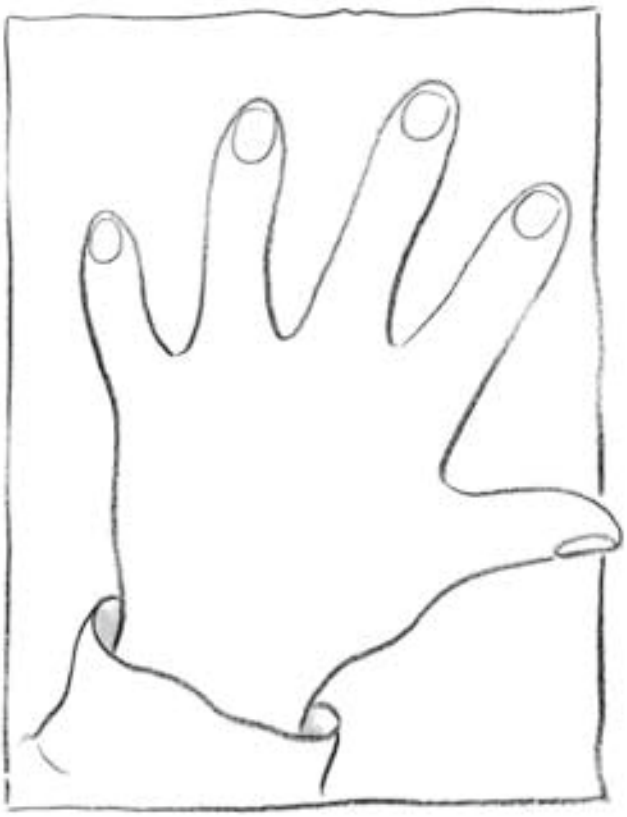

Verbinde die Punkte von 1 bis 5.

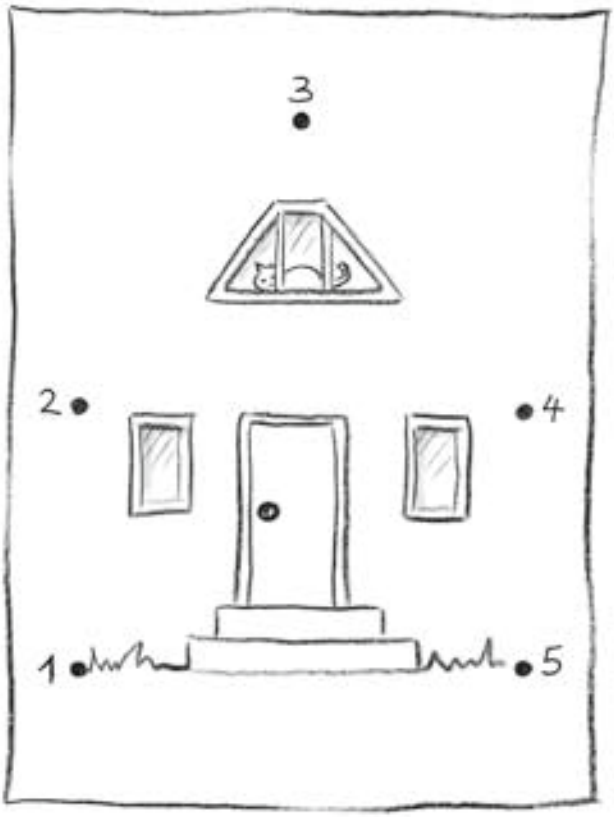

Übe hier die 5.

5								

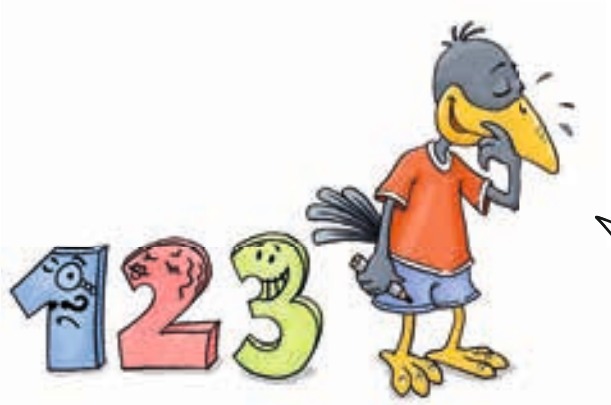

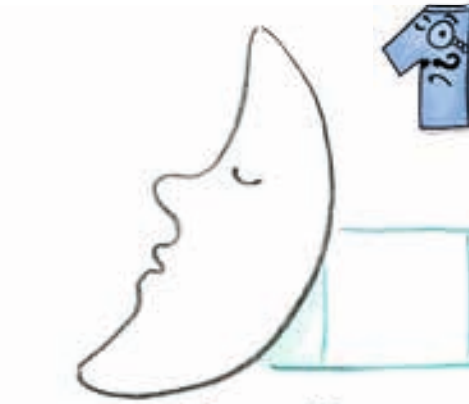

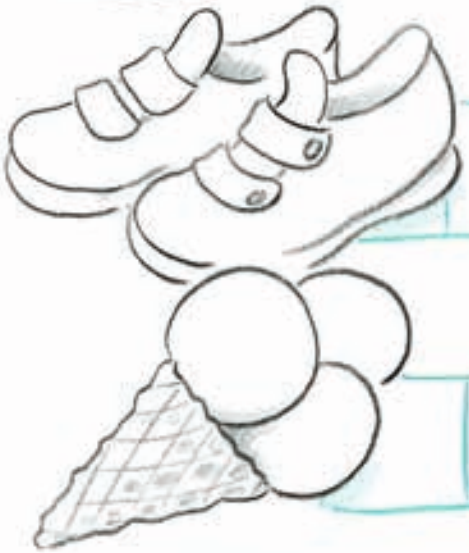

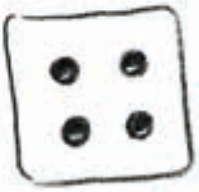

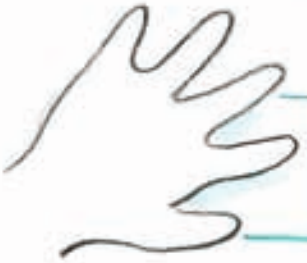

Welche Zahlen passen zu den Bildern?
Schreibe sie in verschiedenen Farben auf.

Zu jeder Zahl passen ein Würfel und eine Menge.
Verbinde, was zusammengehört.

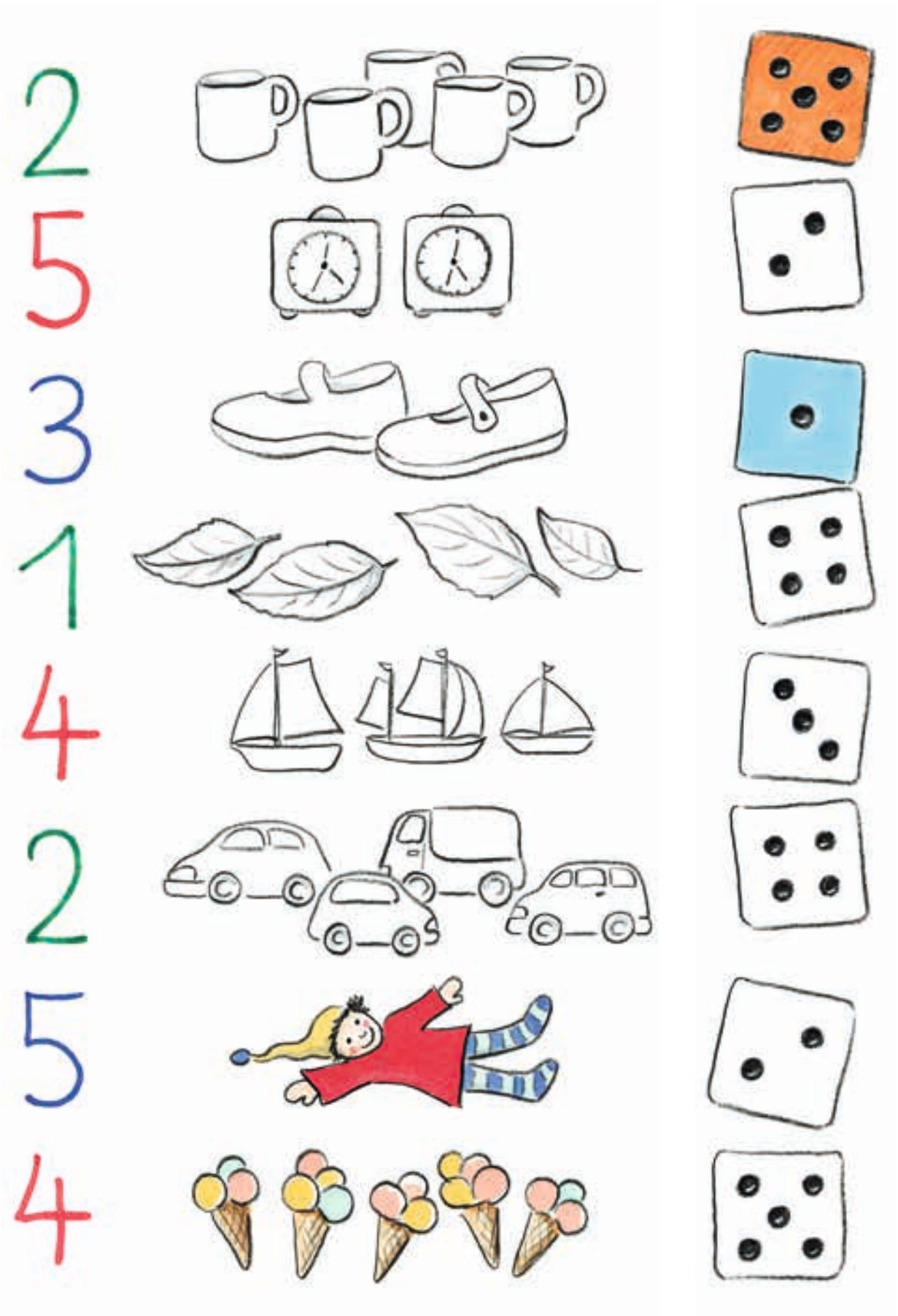

Schreibe in die große 6 viele Sechsen.

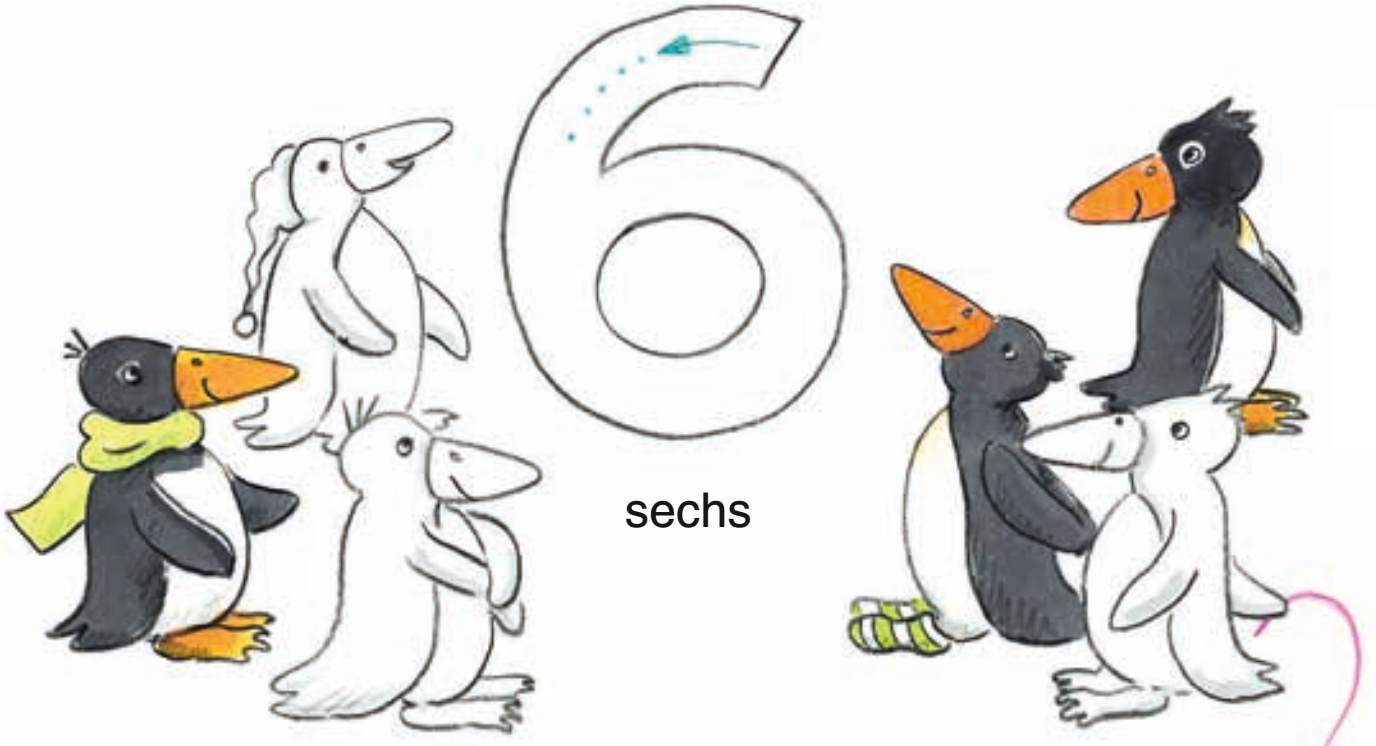

Kreise alle Sechsen ein.

1 6 6 1 6 2 5 1 6 5 6 6 1
6 4 2 5 3 4 6 3 6 4 2 3 6 4 3 6 2

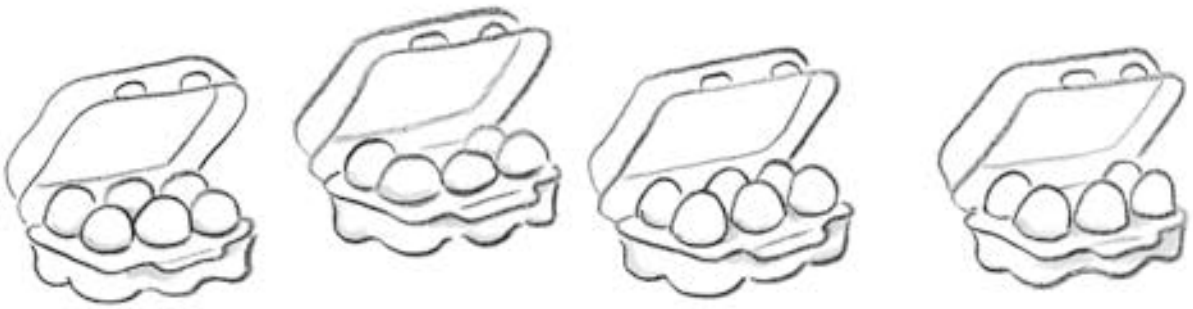

In welchen Kartons sind 6 Eier? Male sie an.

Übe hier die 6.

Schreibe in die große 7 viele Siebenen.

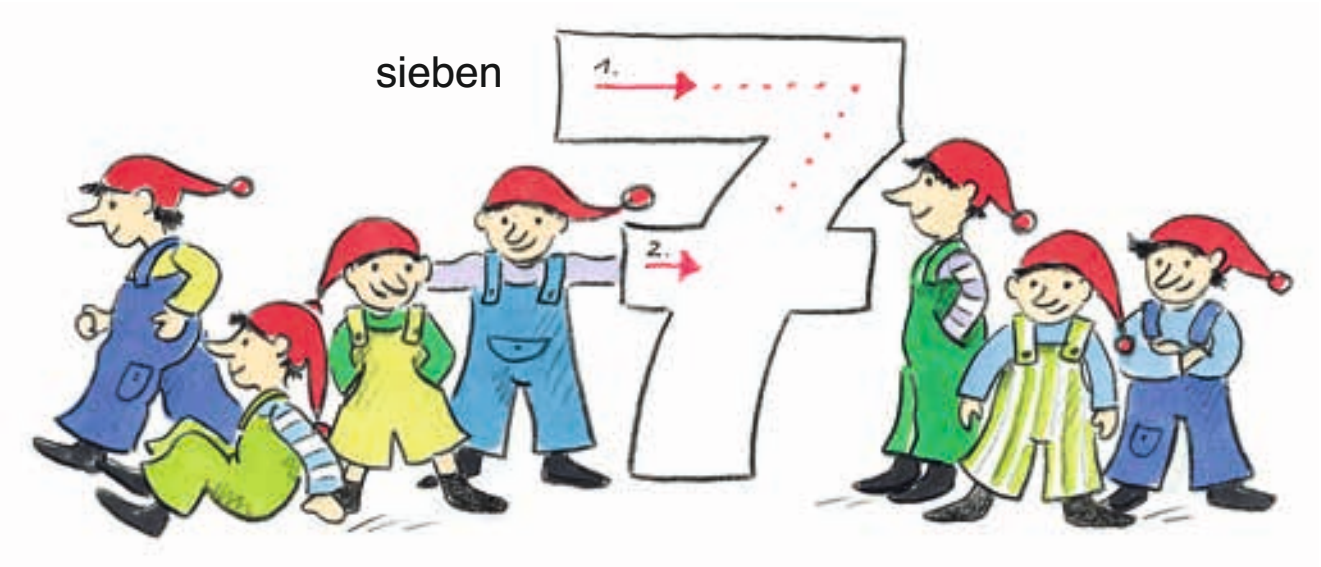

Trage die fehlenden Zahlen ein.

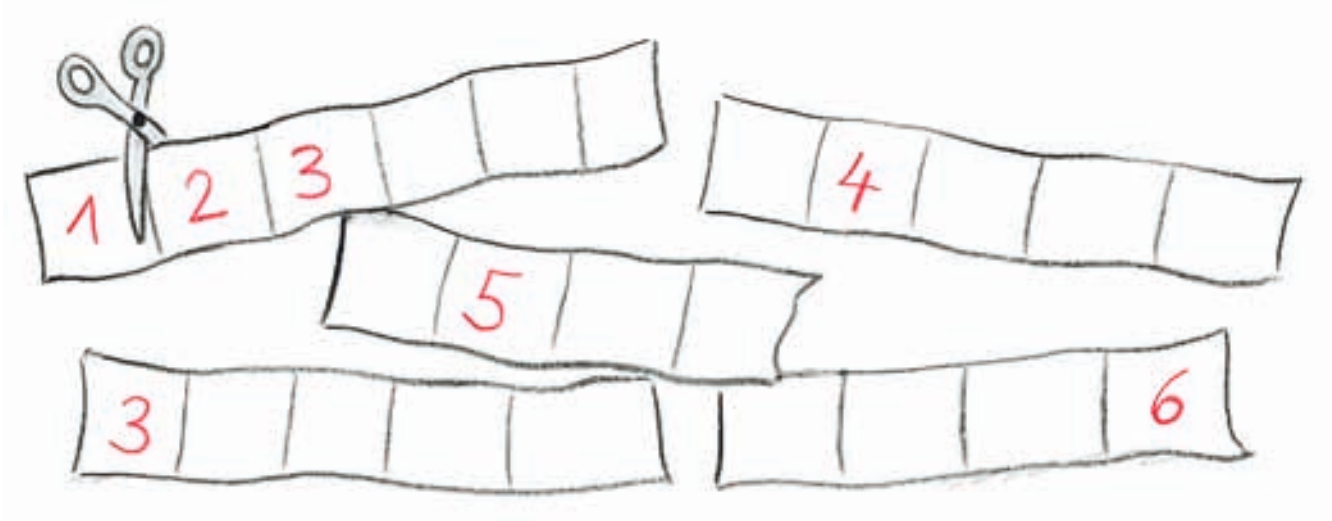

Welche Zahlen passen zu den Punkten? Schreibe sie auf.

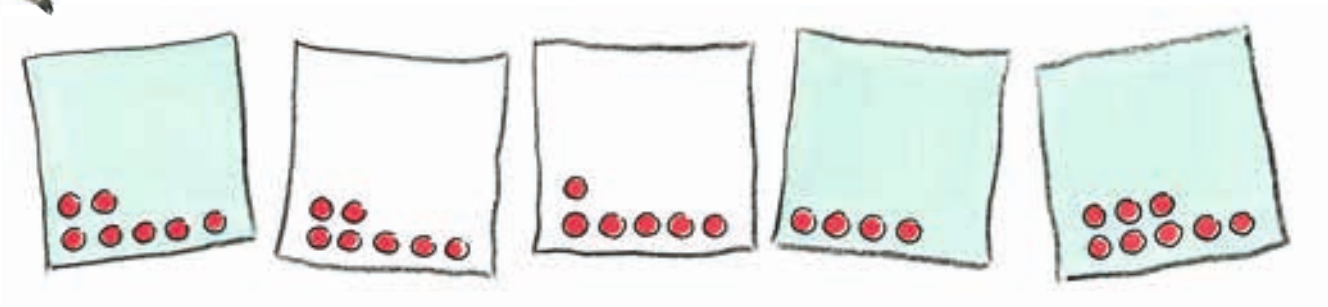

Übe hier die 7.

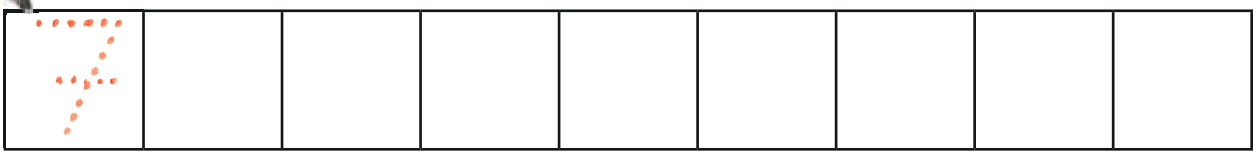

Im Kino fehlen noch Platznummern. Trage sie richtig ein.

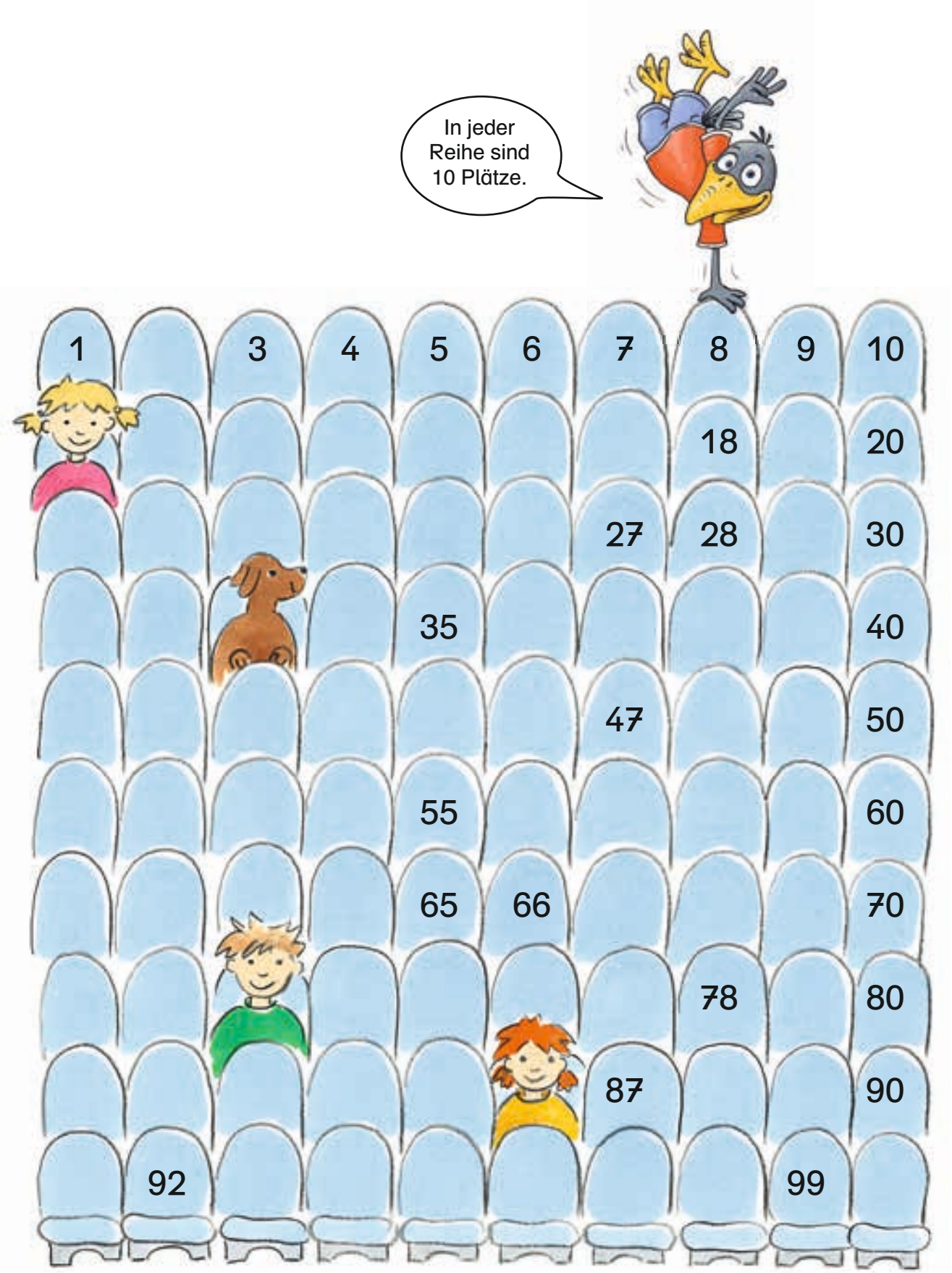

Zahlen verbinden bis 33

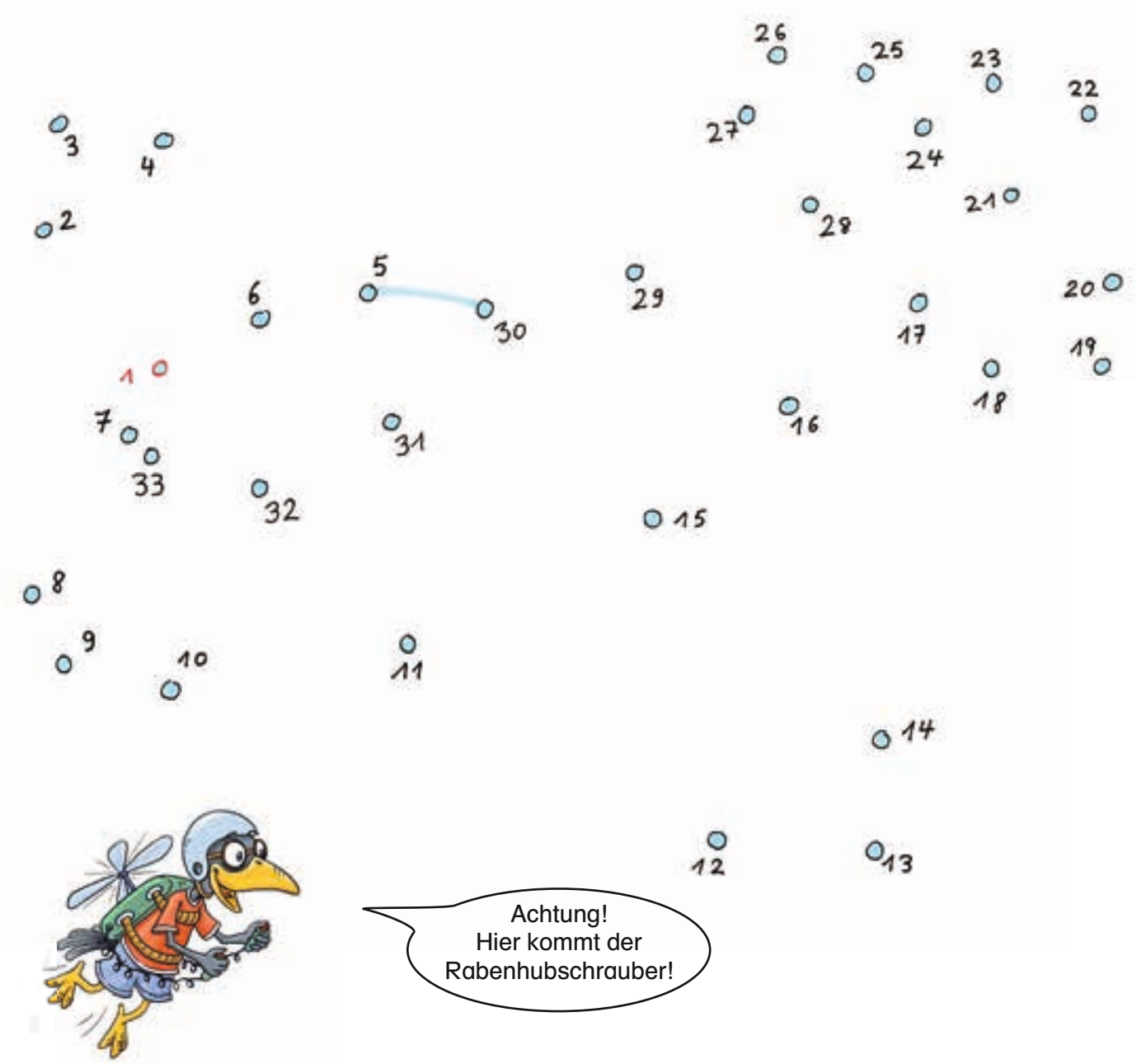

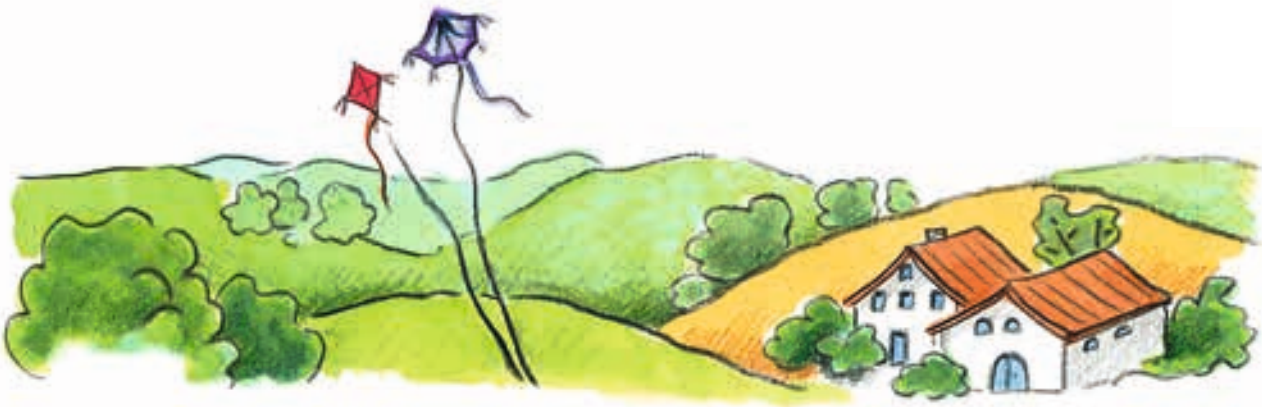

Was fliegt denn da? Verbinde die Zahlen von 1 bis 33.

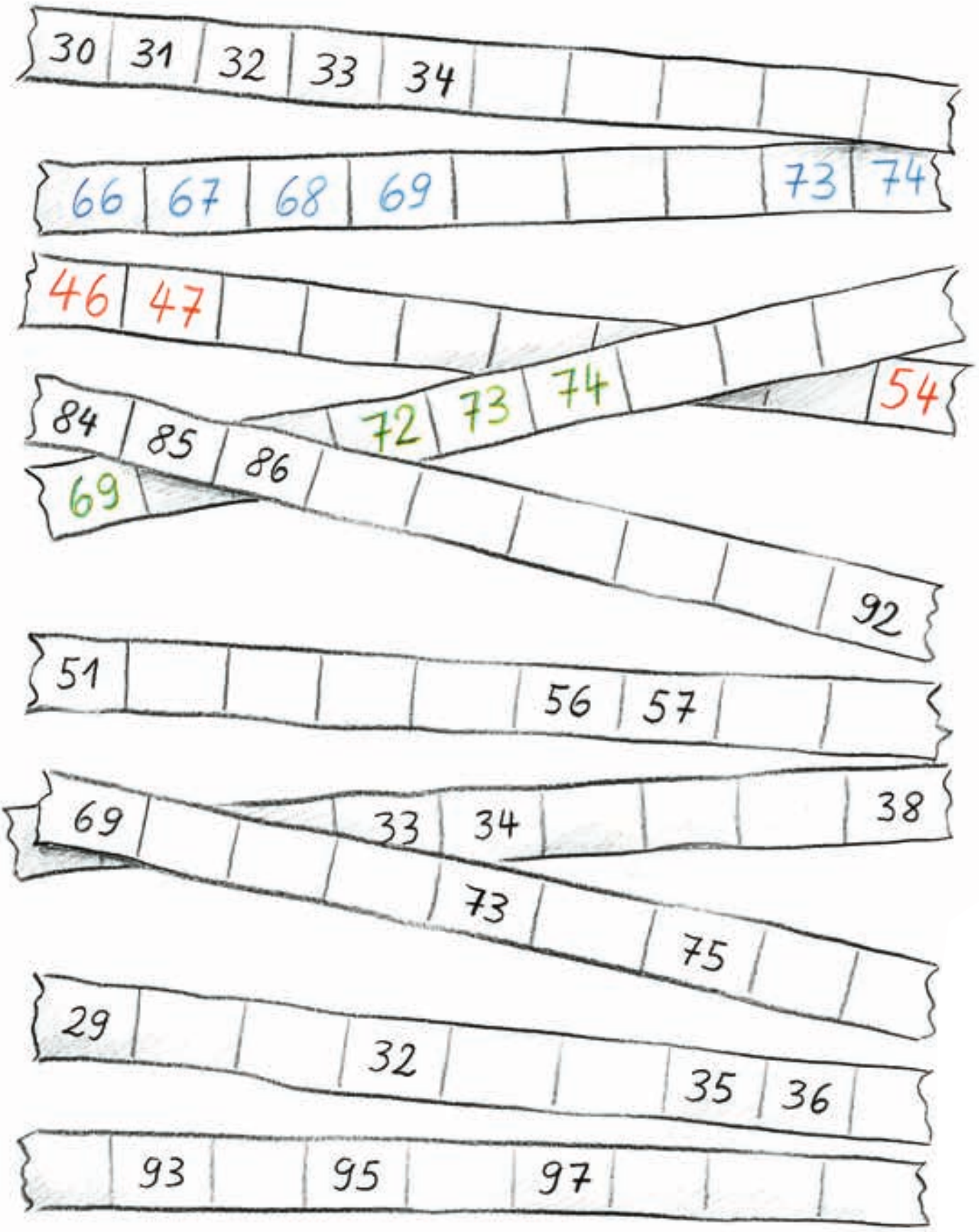

Welche Zahlen fehlen auf den Zahlenbändern?
Trage sie ein.

Vorgänger und Nachfolger

Beim Sportfest bekommt jedes Kind eine Startnummer.
Kannst du alle Zahlen richtig ergänzen?

Vorgänger		Nachfolger
12	13	14
	29	
	35	
	82	
	47	
20		
	83	
50		
	66	67
		94
	53	
74		
	41	
		100

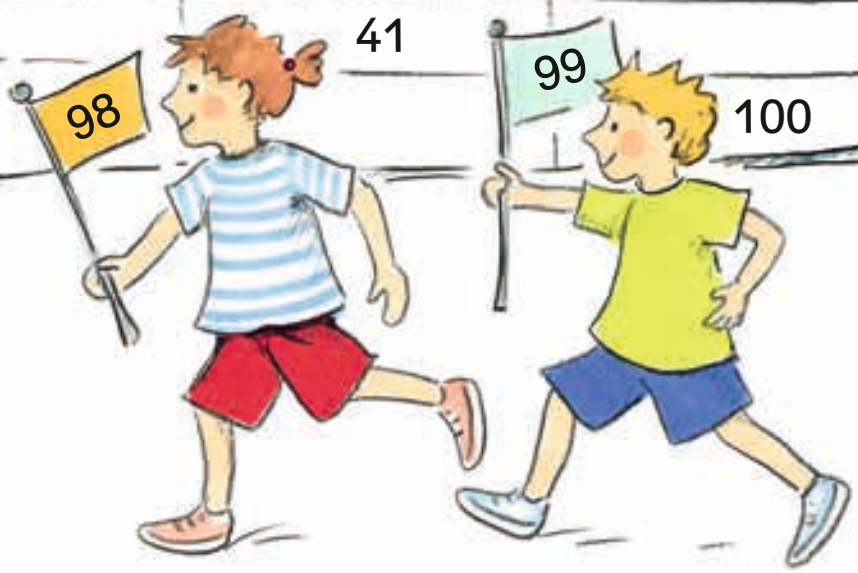

Verbinde die Zahlen von 1 bis 100 und male das Bild an.

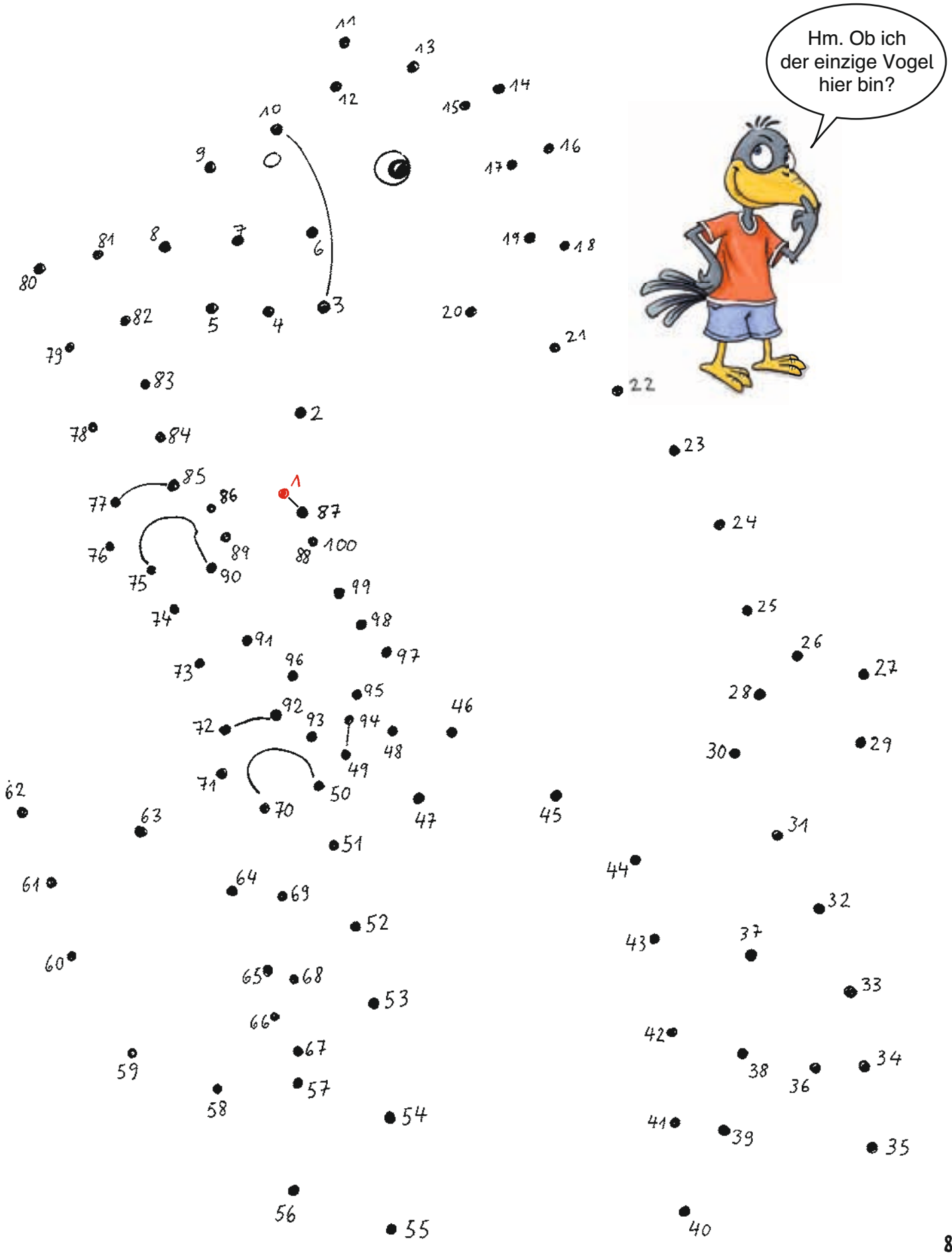

Setze > oder < ein.

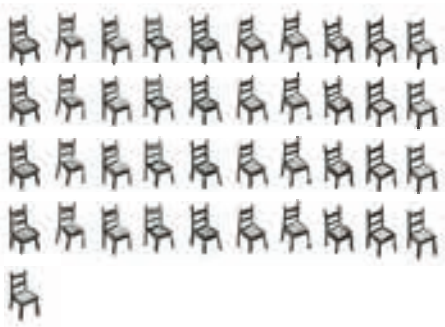

41 [>] 14

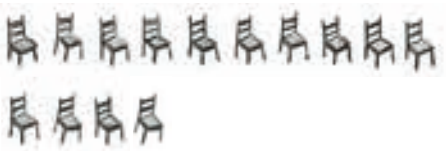

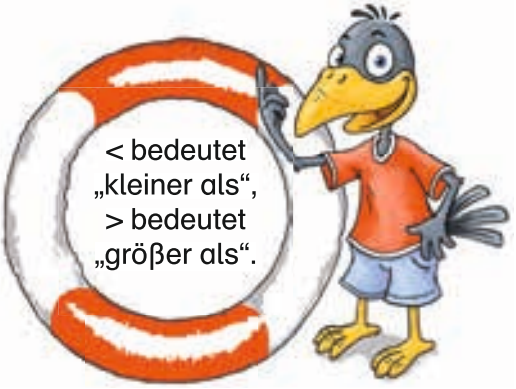

46	[ ]	64	57	[ ]	75	27	[ ]	26
53	[ ]	35	21	[ ]	12	59	[ ]	73
62	[ ]	26	63	[ ]	36	99	[ ]	100
71	[ ]	17	18	[ ]	81	13	[ ]	31
94	[ ]	49	45	[ ]	54	29	[ ]	23
53	[ ]	35	19	[ ]	91	45	[ ]	54
65	[ ]	56	29	[ ]	92	69	[ ]	96
27	[ ]	72	15	[ ]	51	39	[ ]	38
44	[ ]	55	39	[ ]	49	67	[ ]	65